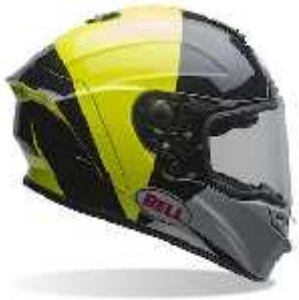

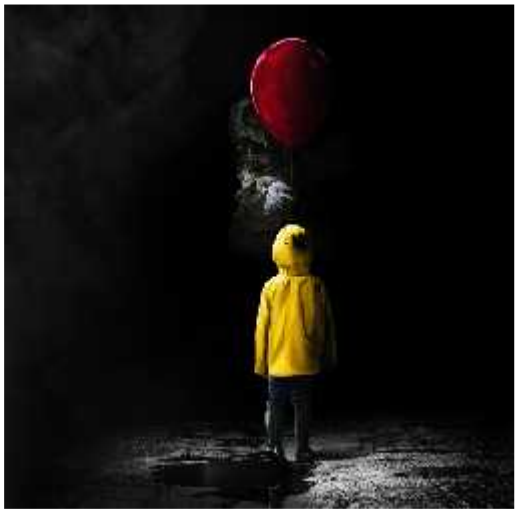

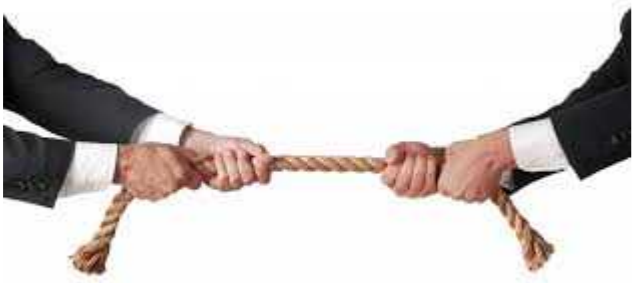

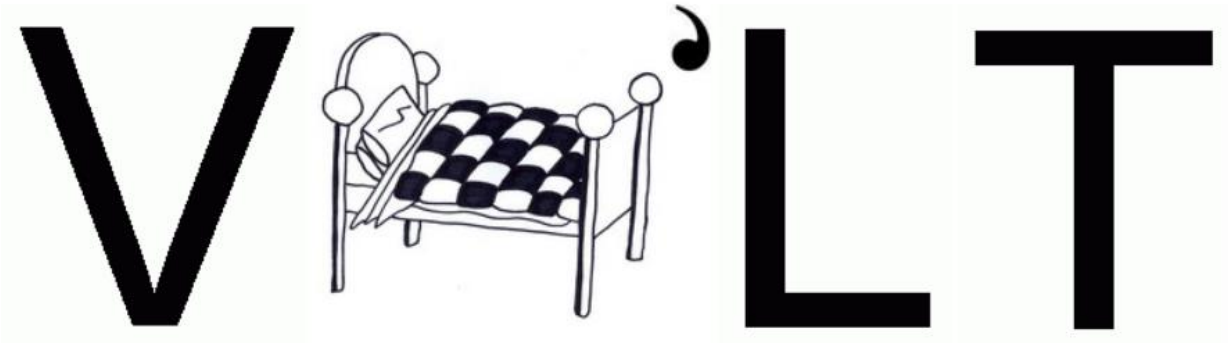

Find the hidden term using below shown figures.

Find it???

Answer: V-belt

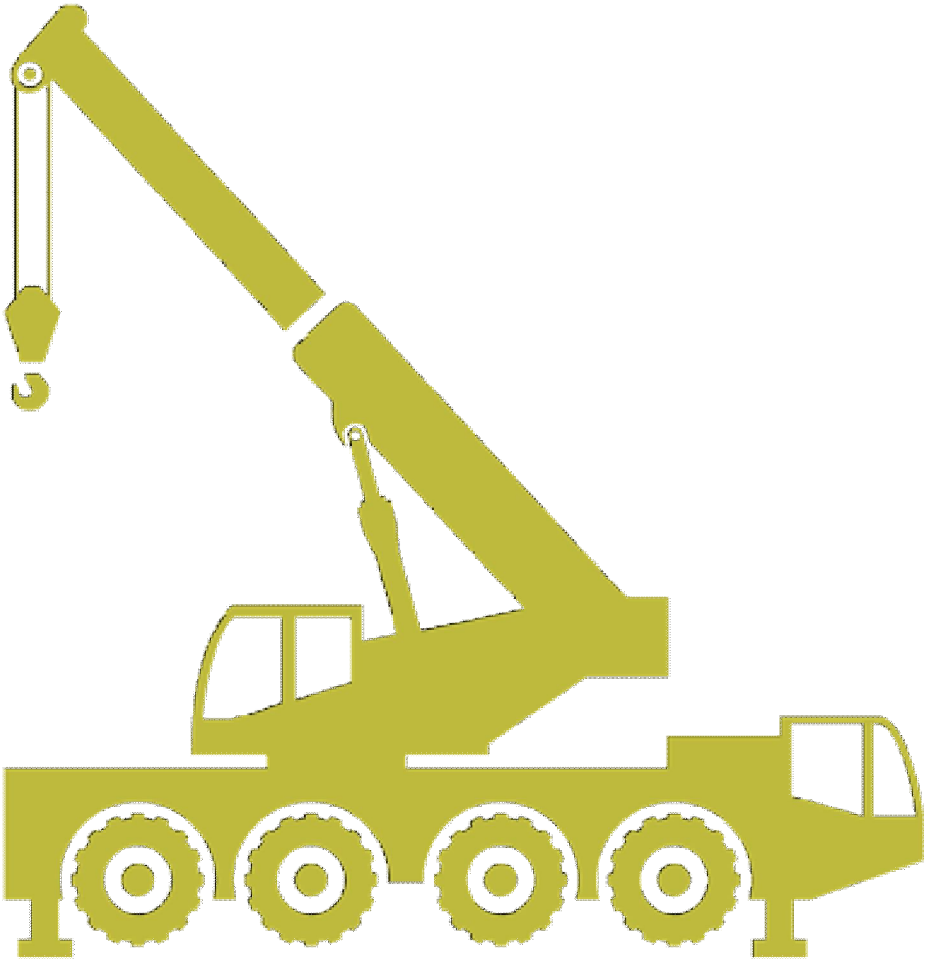

Figure shows?

Using below image find the method used to lift the material

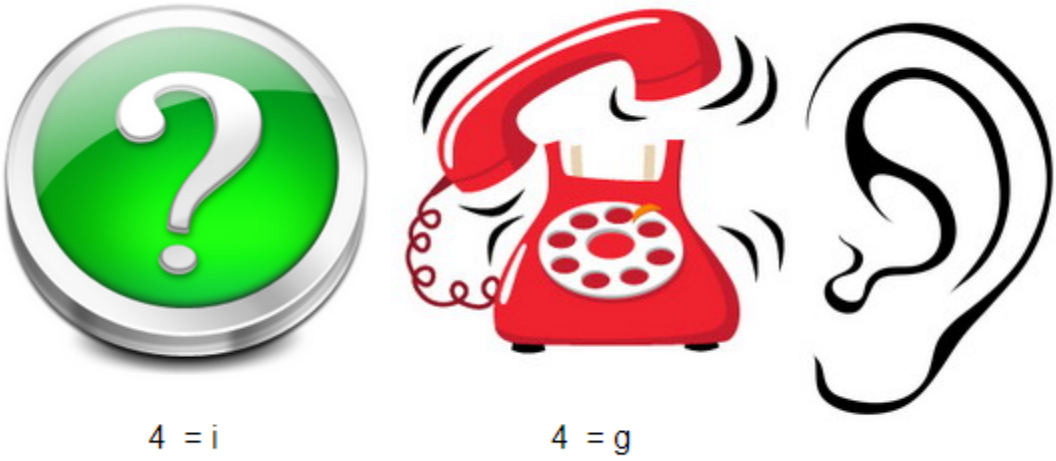

Answer: Helical gear

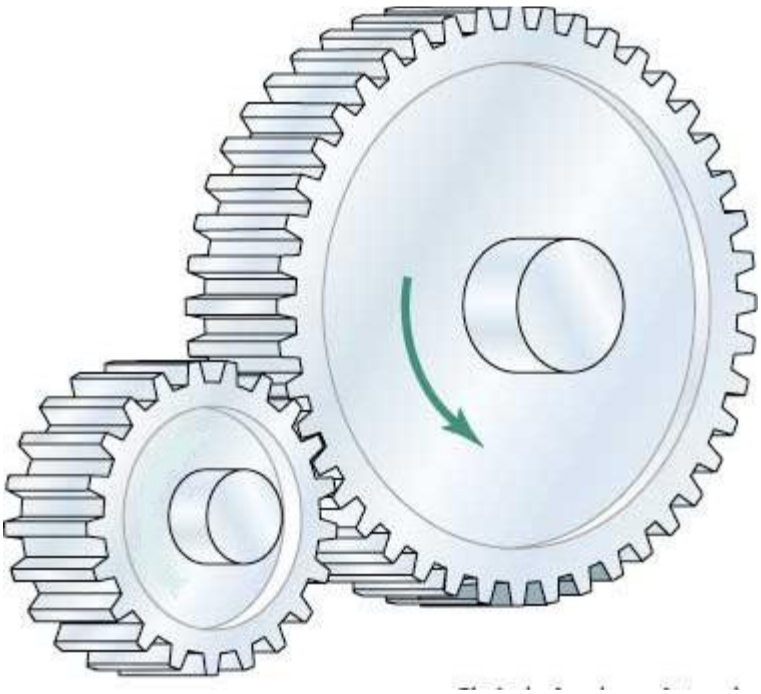

Find the rotational direction of the below shown gear

Answer: Clockwise

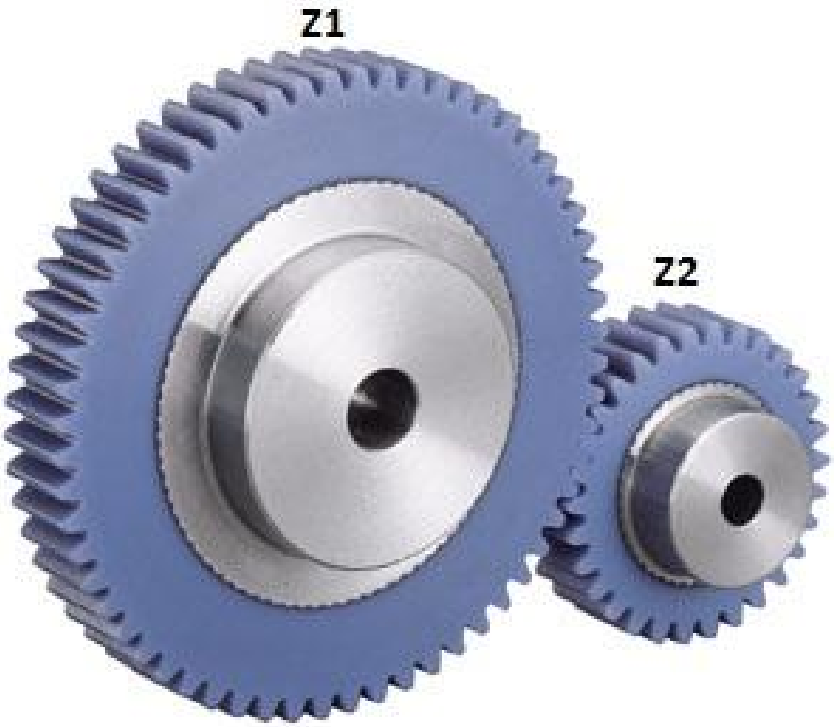

We know that i=Z2/Z1 find here it's true or not?

Answer: False

Which one has high load carrying capacity? How?

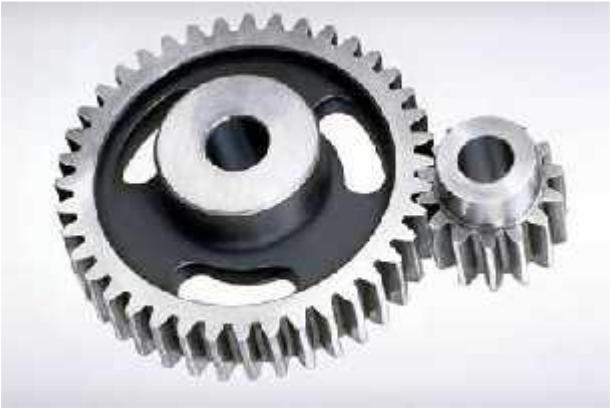

(a)

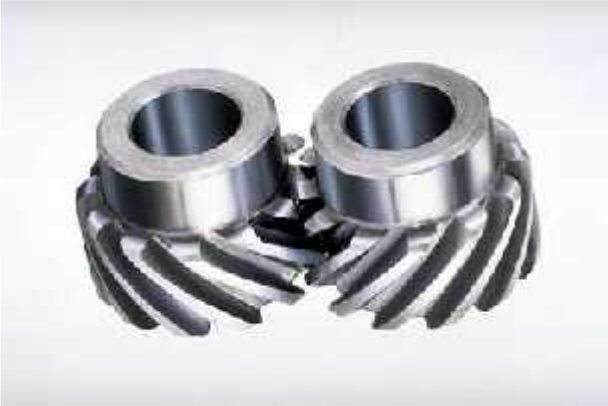

(b)

Answer: (b) due to increase of line of contact

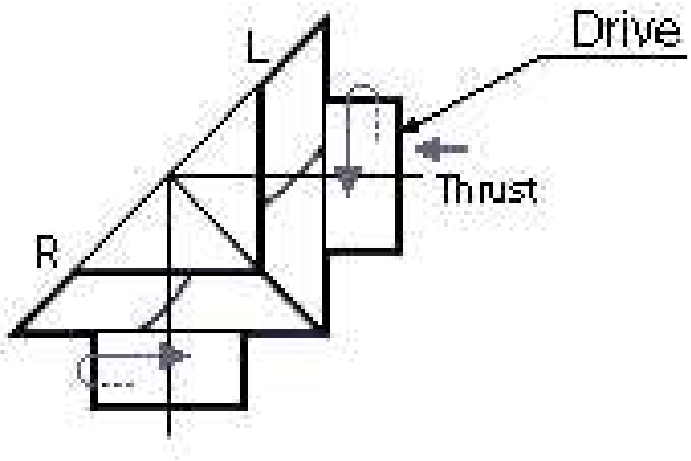

In which direction the thrust act in the driven gear? How?

Answer: downward direction, because the thrust act in drive gear pushes the driven gear to downward direction.

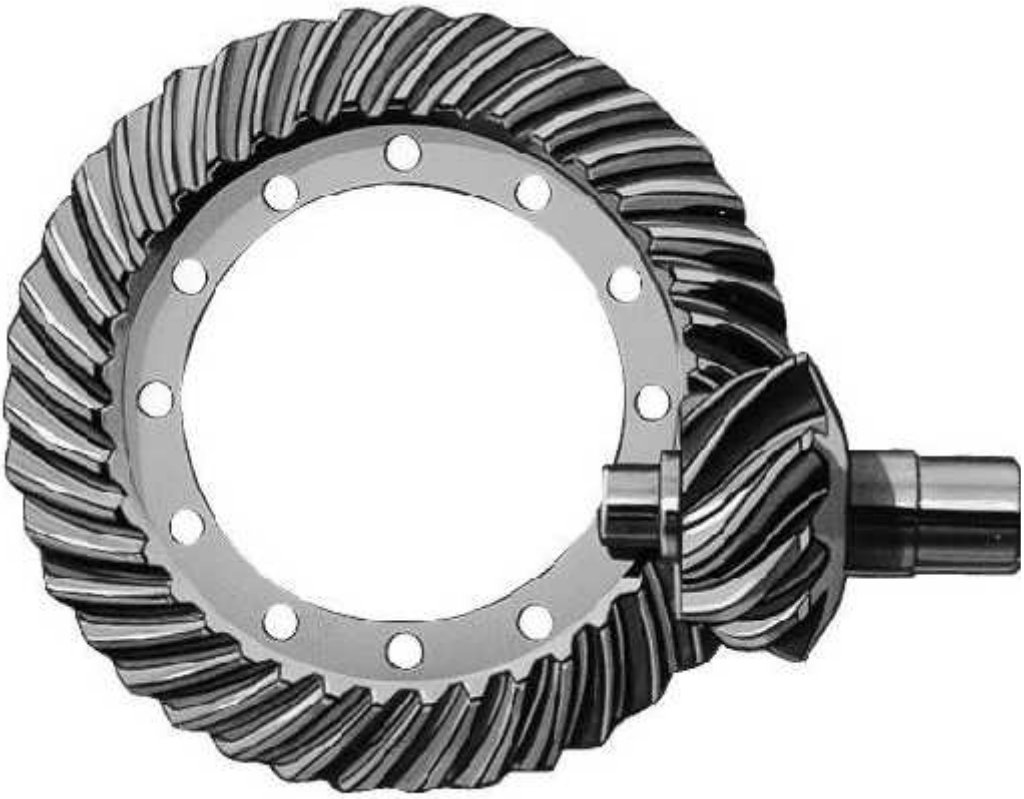

Is the below figure having self locking capacity or not?

Answer: YES, for that the gear ratio should be gear than 1/45

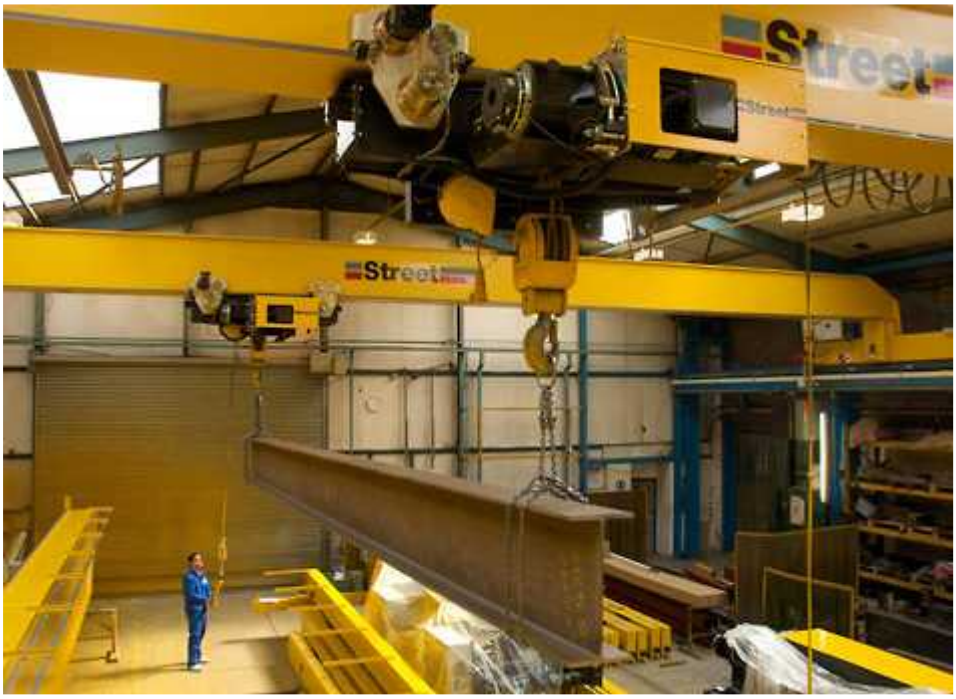

What type of gear used in this equipment shown below?

Answer: Worm Gear

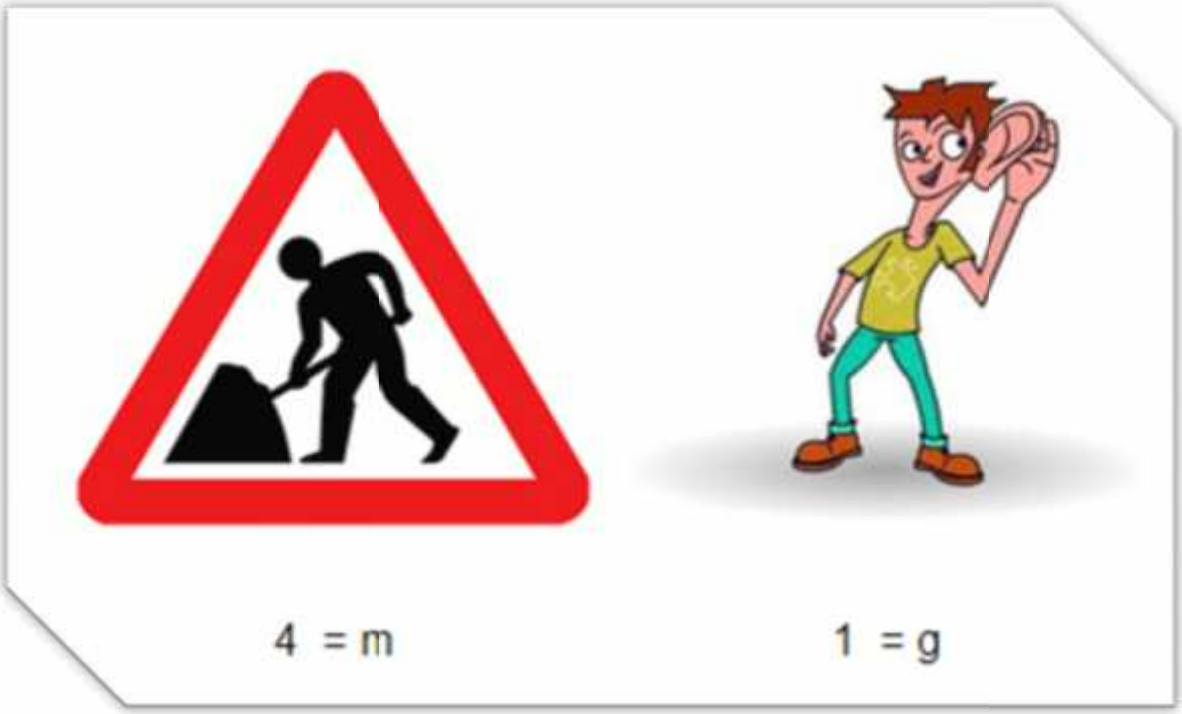

What type of gear is this below figure represents?

Answer: Worm Gear

Write the sentence using word shown in the below image

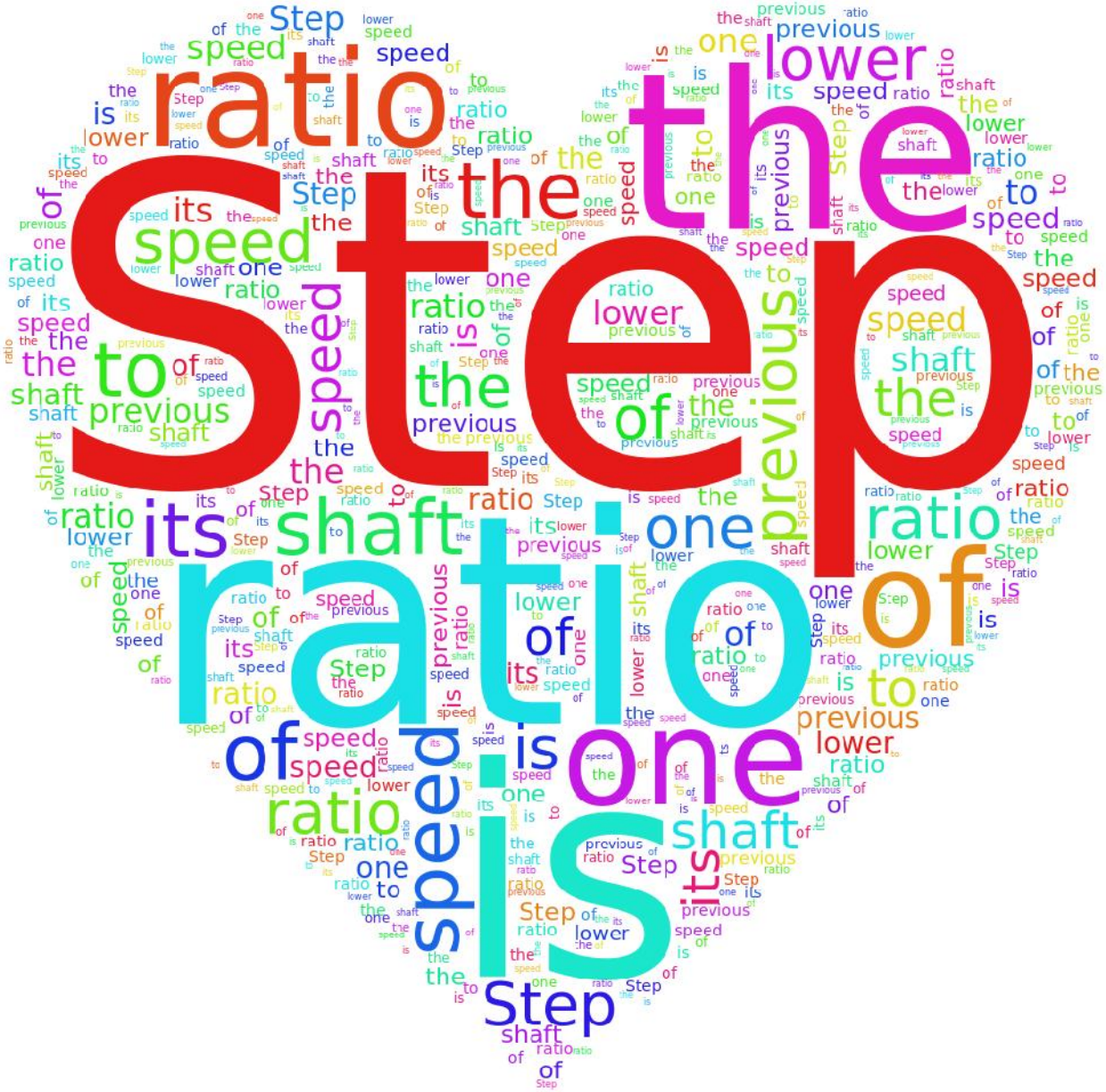

Find the route to go in and comes out and give conclusion using that path

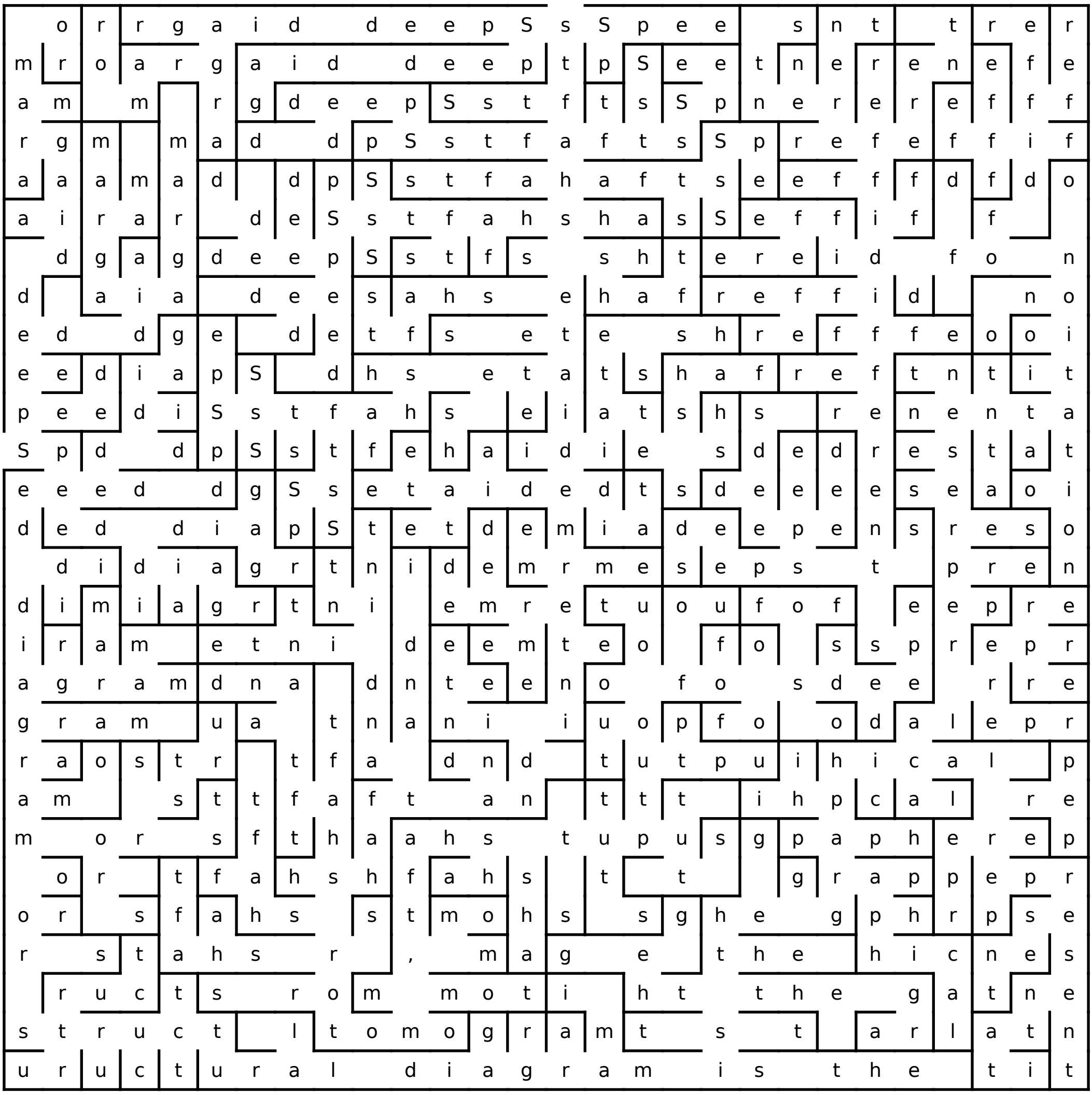

Find the missing one in the below 9 speed gear box……..

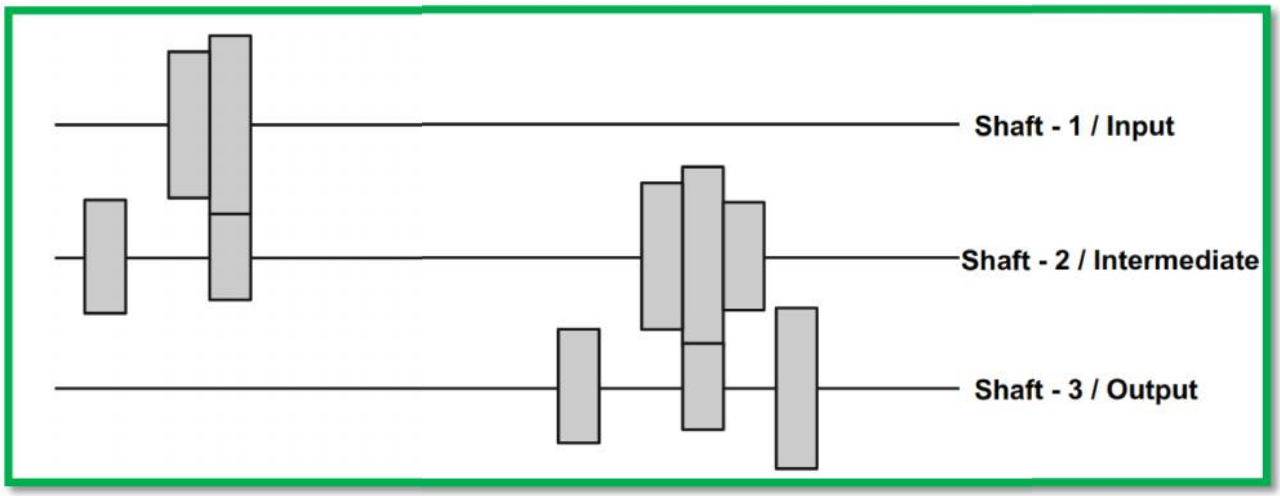

Answer: Pair of gears in shaft - 1

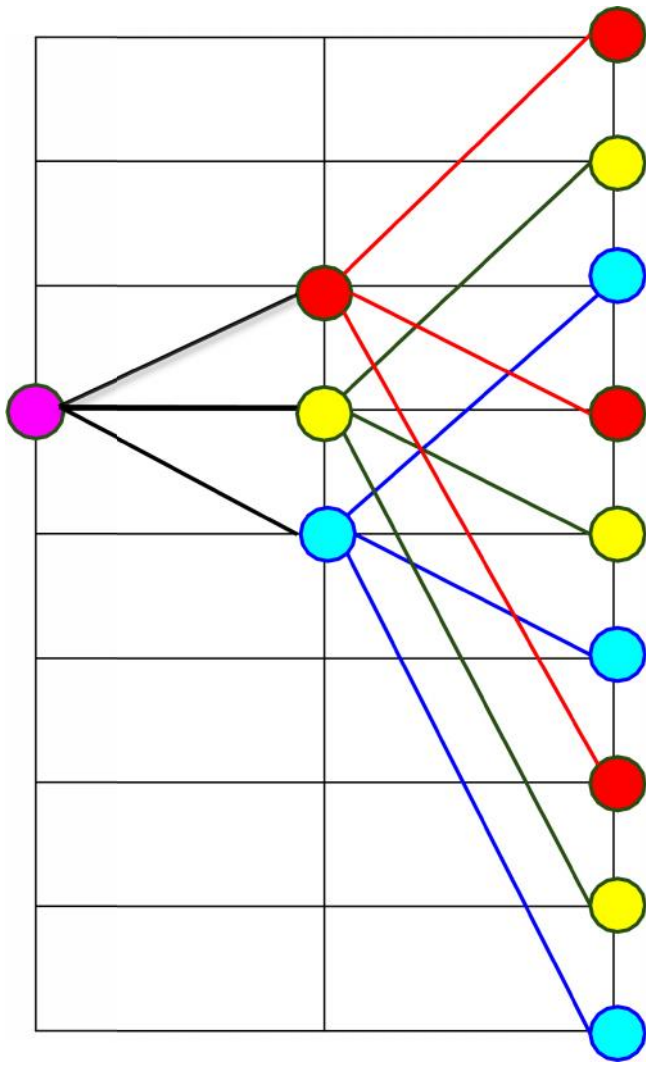

Spot the mistake >>>>>

Answer: In Stage one input speed is misplaced